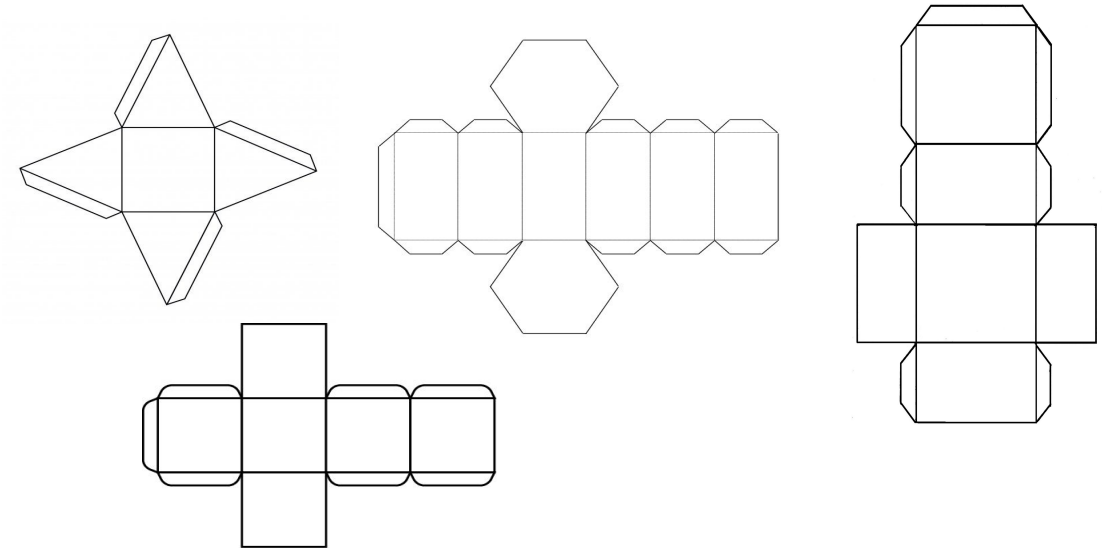

Observe os poliedros a seguir: Monte-os e determine a quantidade de faces, vértices e arestas que os compõem. Na sequência, complete a tabela verificando os casos em que eles se aplicam:

Poliedros	**Figura montada**	**Faces**	**vértices**	**Arestas**	**Relação**
Pirâmide de base quadrada	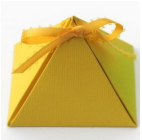	5		8	
	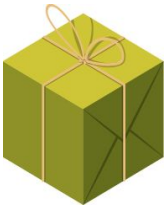	6	8		**F + V - 2 = A**
	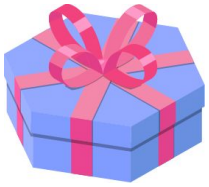		12	18	**A - V + 2 = F**
Paralelepípedo	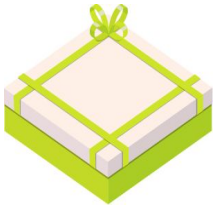				

Moldes para montar

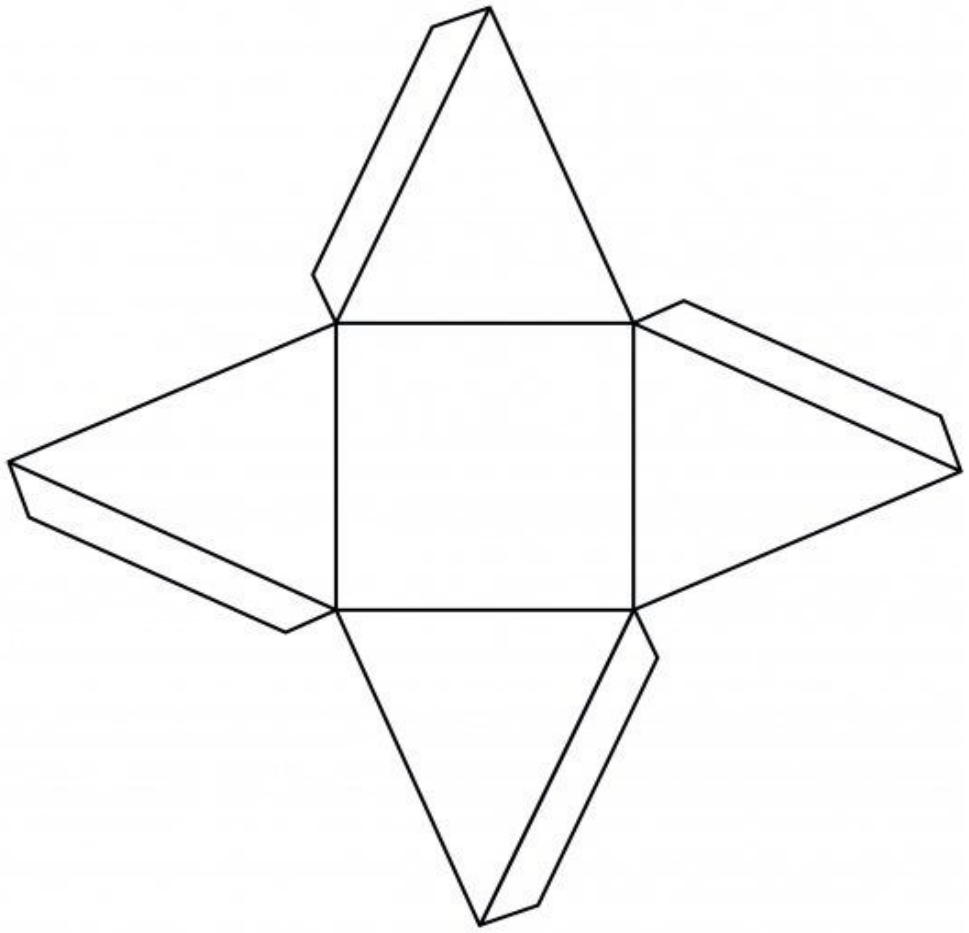

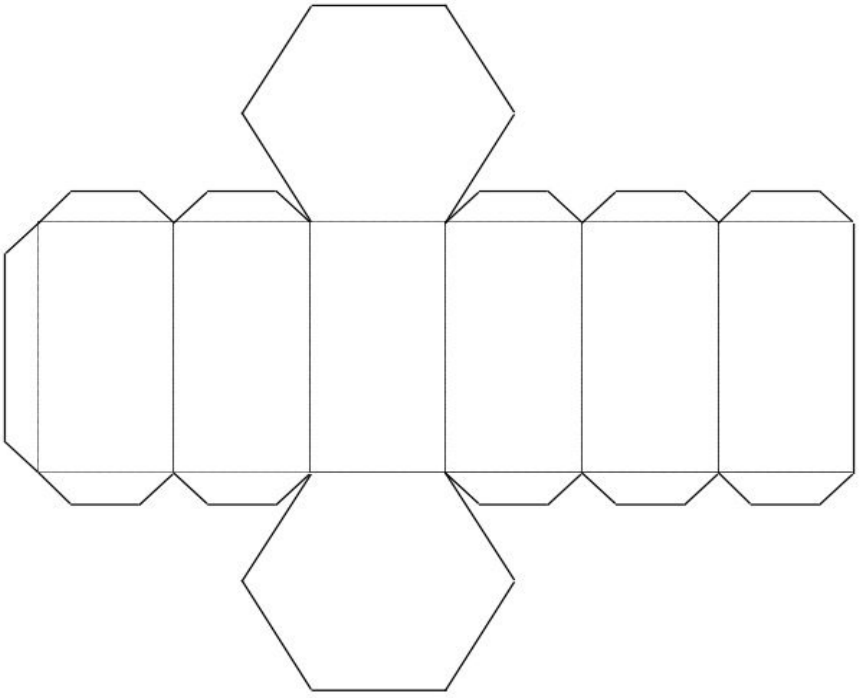

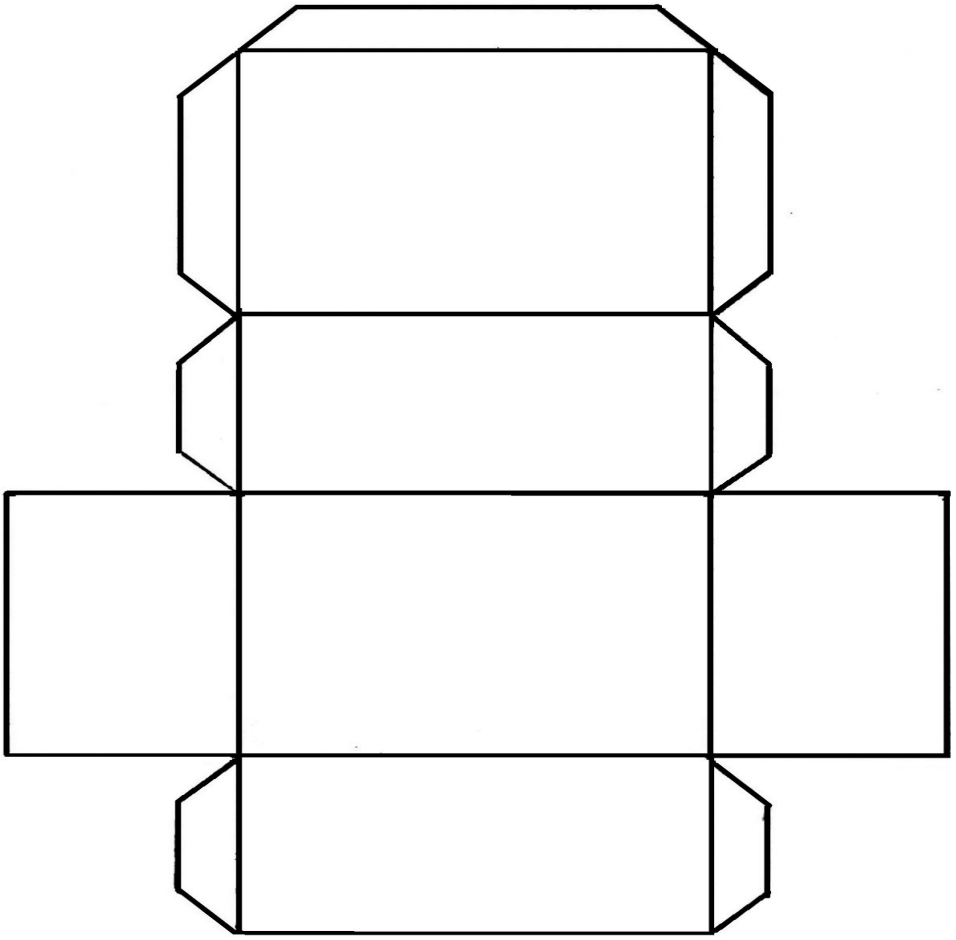

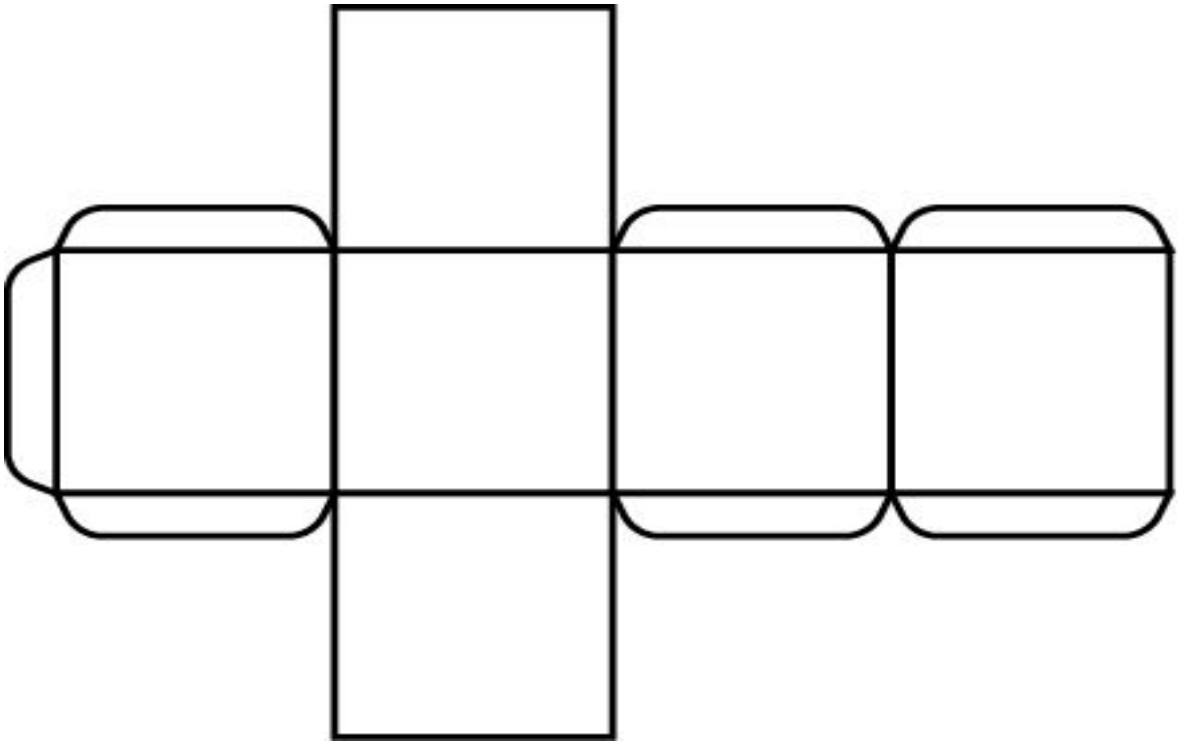