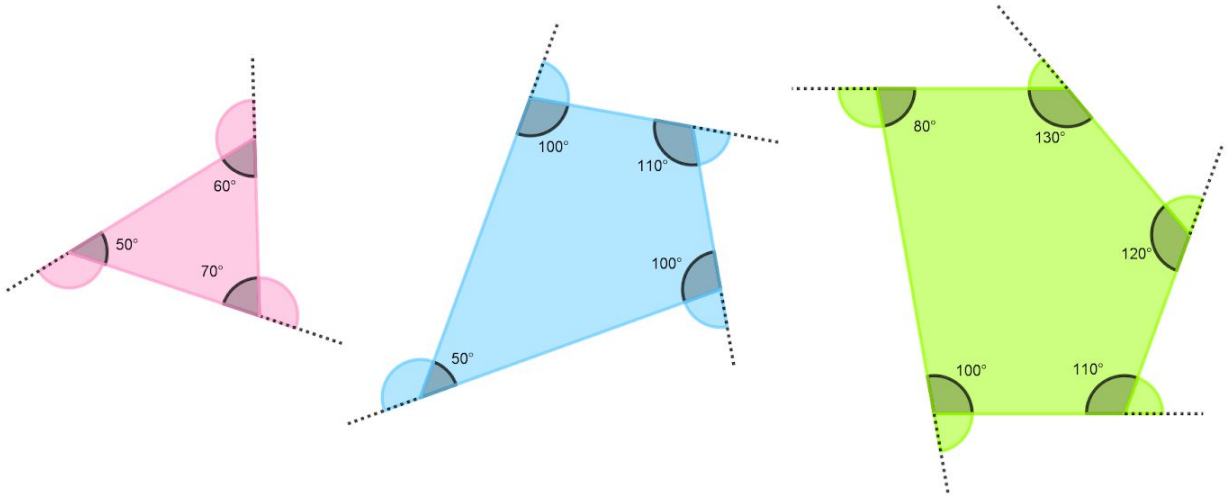

Calcule ângulos externos dos polígonos a seguir. Depois some todos os ângulos externos de cada polígono e verifique se você nota algo.

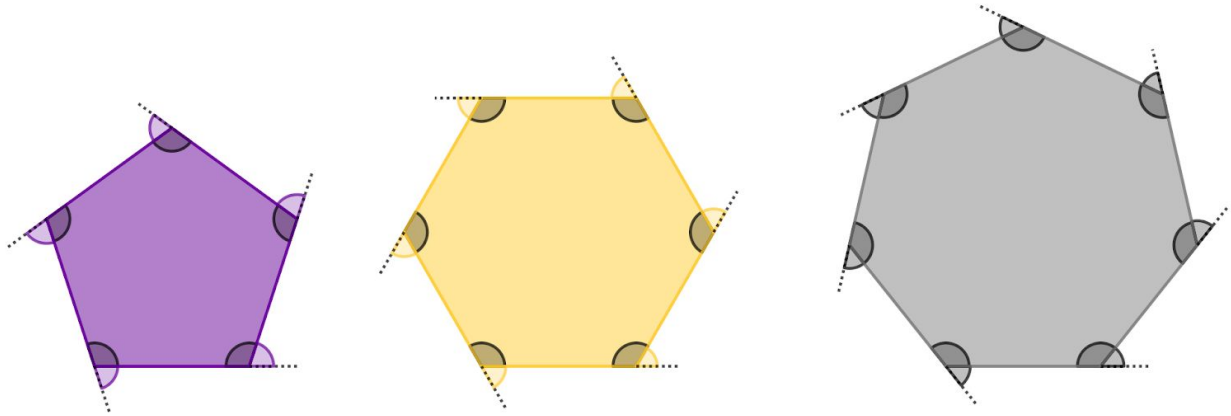

Agora tente descobrir a medida dos ângulos externos e dos ângulos internos dos polígonos regulares a seguir.

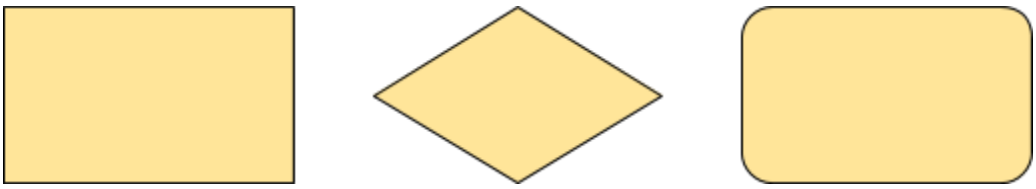

Monte um esquema mostrando passo-a-passo como construir um polígono regular a partir da medida do seu ângulo externo. Utilize os seguintes símbolos.

Por último construa o polígono regular com auxílio de régua e transferidor utilizando o esquema elaborado por você.