Resolução da Atividade Complementar - MAT4_19GEO08

1)

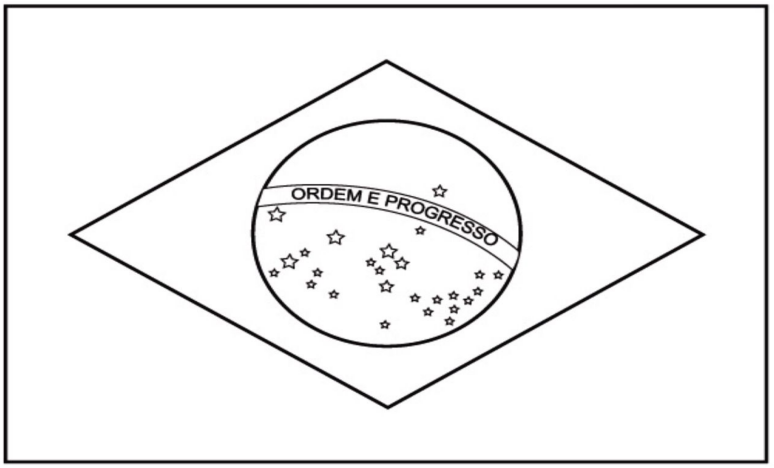

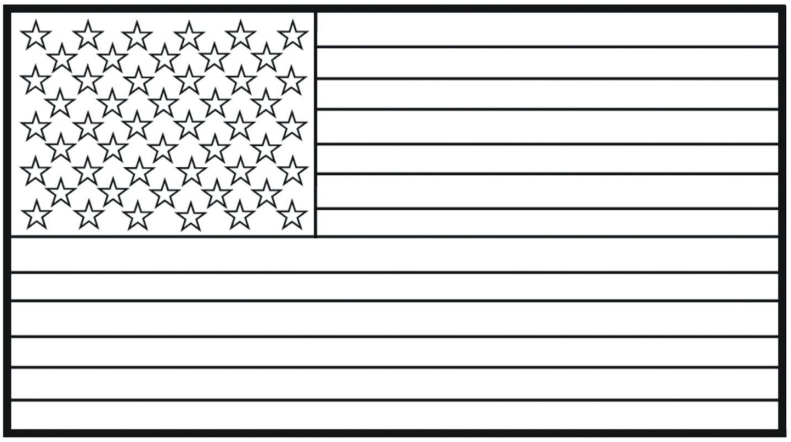

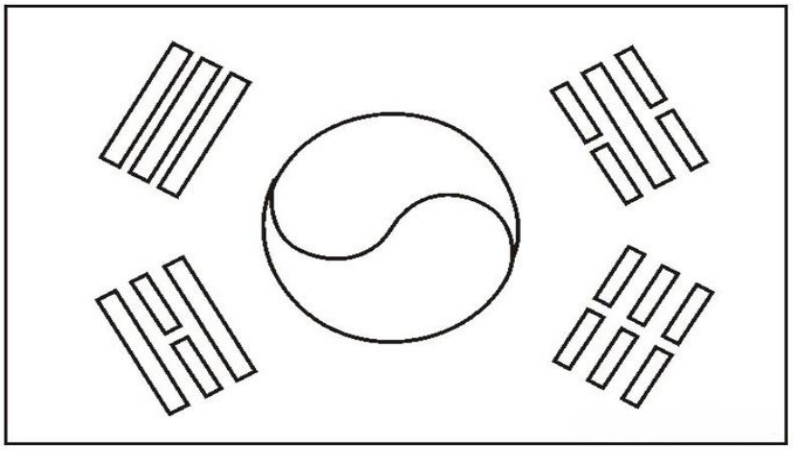

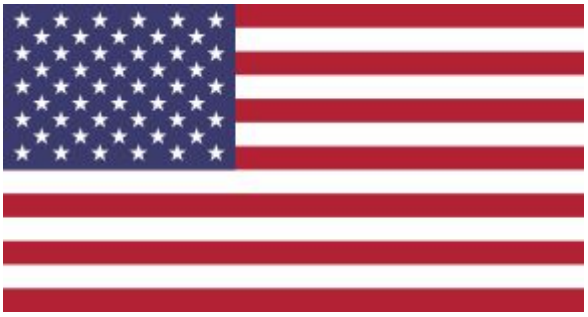

Essas são as bandeiras do Brasil, Estados Unidos e Coreia do Sul. Pinte a bandeira que é formada apenas por polígonos.

Resolução:
A única bandeira formada apenas por polígonos é a dos Estados Unidos. Ela é formada por quadriláteros retângulos brancos, vermelhos e azuis e as estrelas formadas por dez lados, ou seja, decágonos.

As bandeiras do Brasil e da Coréia do Sul apresentam figuras formadas por linhas curvas, portanto figuras que não são polígonos.

2)Crie uma bandeira retangular na malha pontilhada usando dois trapézios, um triângulo e um hexágono.

Resolução:

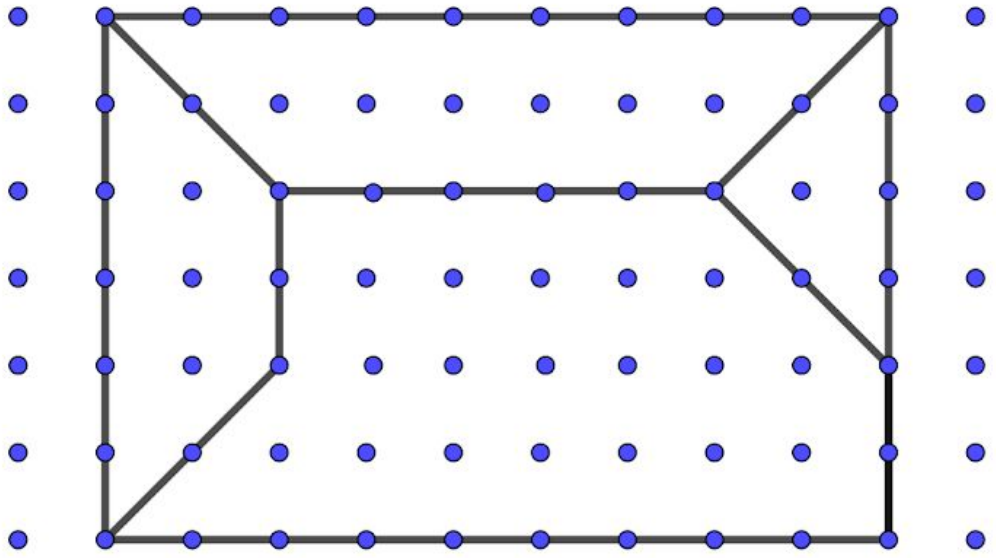

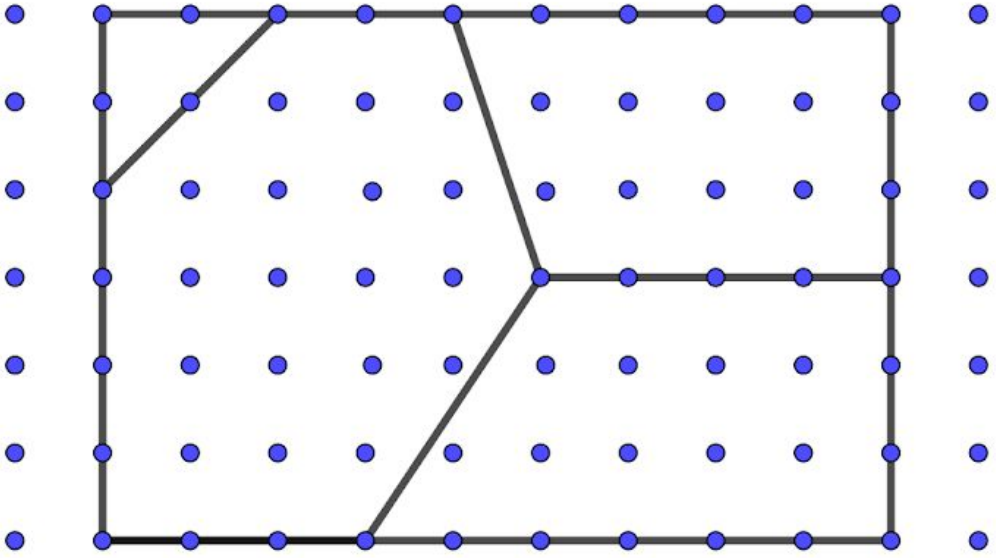

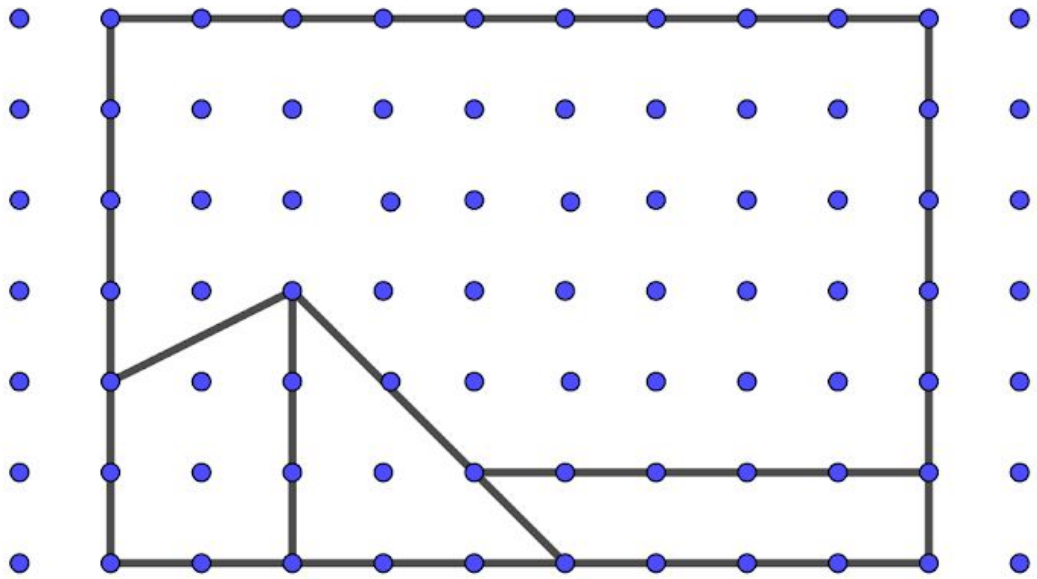

Algumas possibilidades de construção:

3)Faça a correspondência dos polígonos que formam as bandeiras de Cuba, Bahamas e Venezuela de acordo com as suas características.

Resolução:

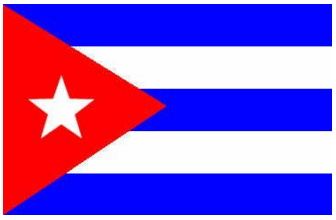

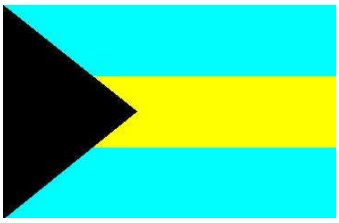

4 trapézios, um triângulo, 1 decágono e 1 pentágono corresponde a primeira bandeira, a bandeira de Cuba.

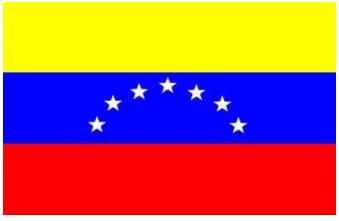

1 triângulo, 2 trapézios e 1 pentágono corresponde a segunda bandeira, a bandeira das Bahamas.

3 quadriláteros e 7 decágonos corresponde a terceira bandeira, a bandeira da Venezuela.