2)

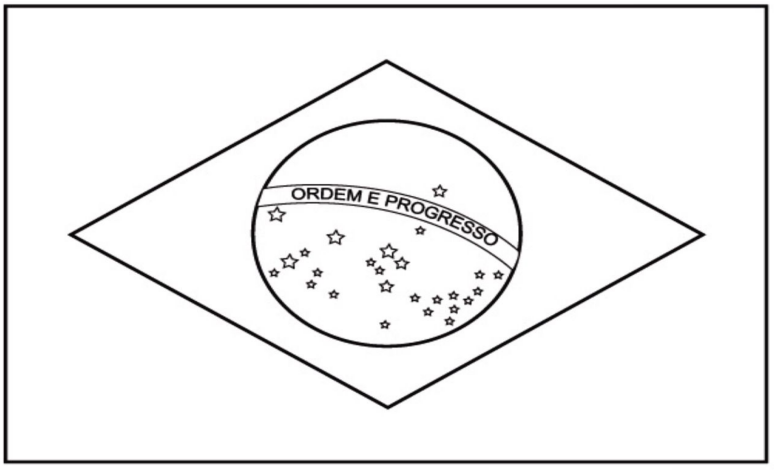

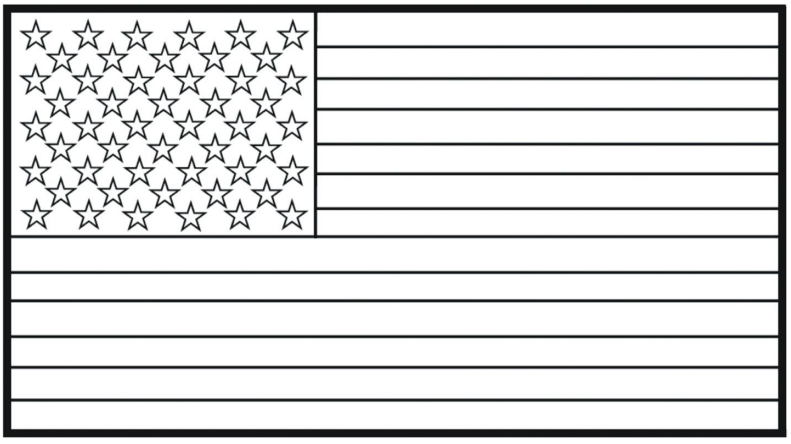

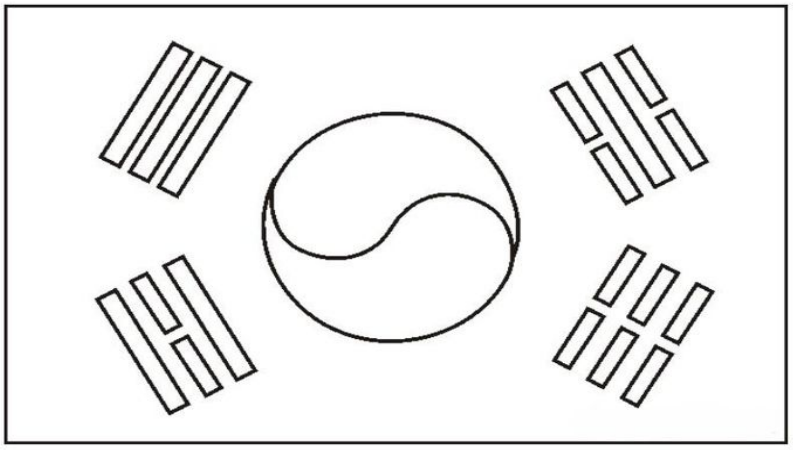

Essas são as bandeiras do Brasil, Estados Unidos e Coreia do Sul.
Pinte a bandeira que é formada apenas por polígonos.

2)

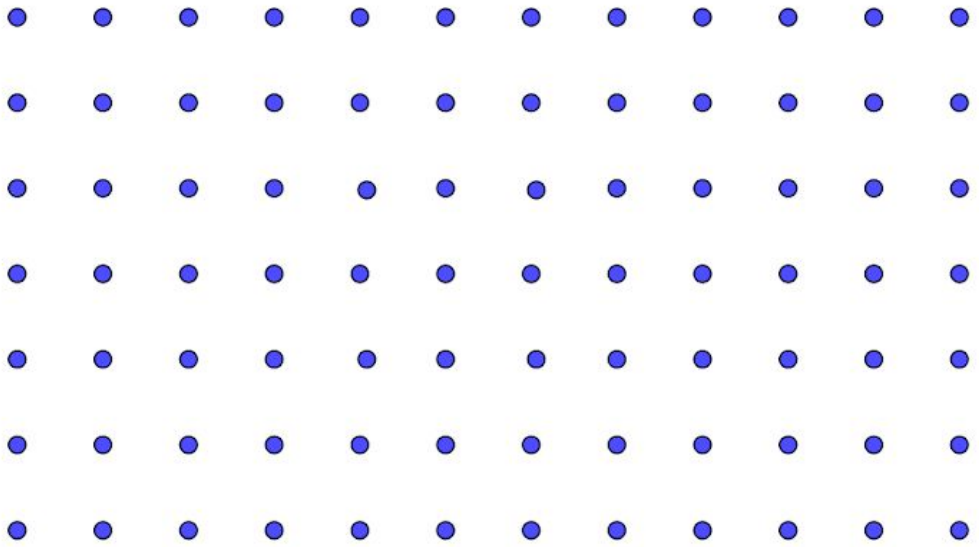

Crie uma bandeira retangular na malha pontilhada usando dois trapézios, um triângulo e um hexágono.

3)

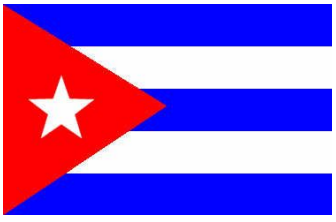

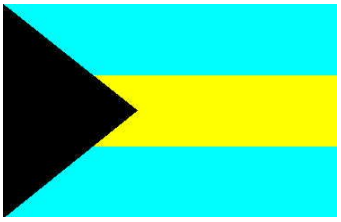

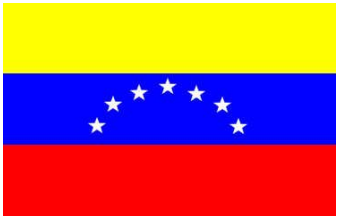

Faça a correspondência dos polígonos que formam as bandeiras de Cuba, Bahamas e Venezuela, de acordo com as suas características.

3 quadriláteros e 7 decágonos:

4 trapézios, um triângulo, 1 decágono e 1 pentágono:

1 triângulo, 2 trapézios e 1 pentágono: