1) FAÇA UMA PESQUISA COM SEUS COLEGAS DE CLASSE, SOBRE O QUE COSTUMAM FAZER AOS FINAIS DE SEMANA. COMPLETE A TABELA COM AS PREFERÊNCIAS MAIS COMUNS DA TURMA, FAÇA O LEVANTAMENTO DE DADOS E DEPOIS CONSTRUA UM GRÁFICO PARA MOSTRAR OS RESULTADOS.

TÍTULO:

LAZER	CONTAGEM	FREQUÊNCIA

FONTE:

GRÁFICO:

2)

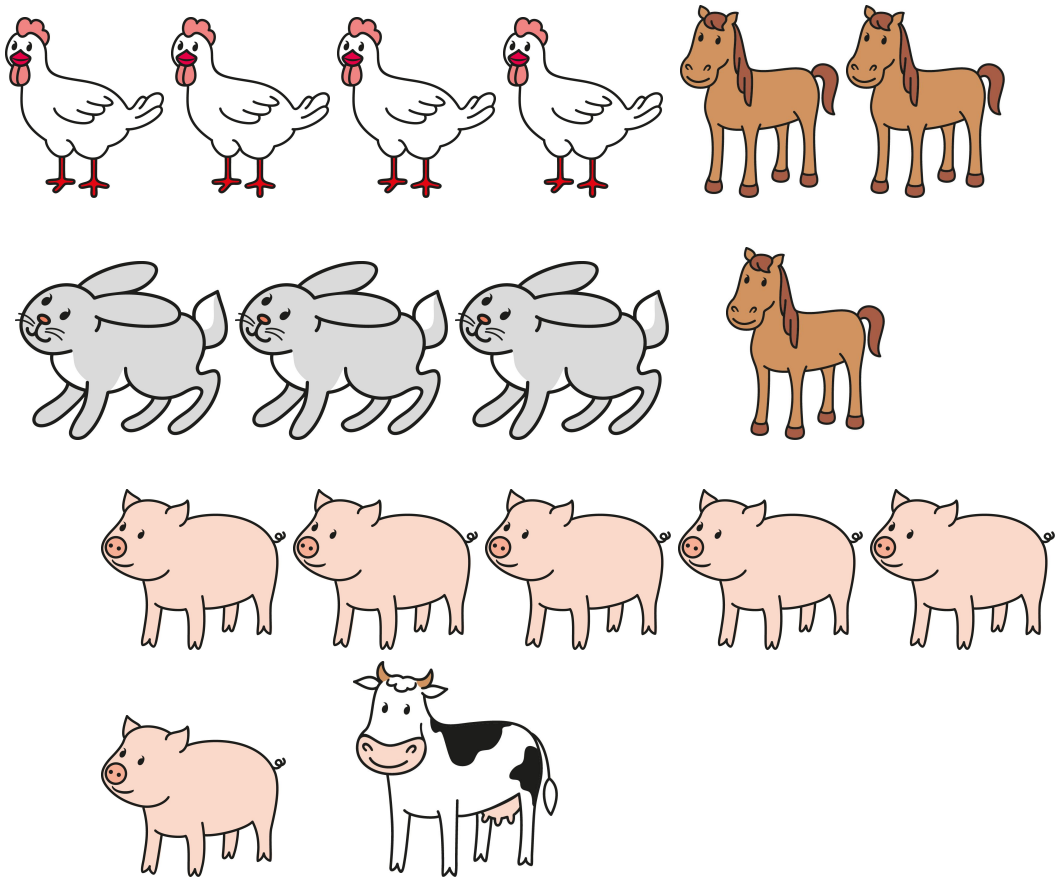

OBSERVE OS ANIMAIS QUE TÊM NO SÍTIO DO VOVÔ HÉLIO, COMPLETE A TABELA COM OS DADOS E DEPOIS CONSTRUA UM GRÁFICO COM ESSAS INFORMAÇÕES. NÃO ESQUEÇA DE DAR UM TÍTULO PARA O GRÁFICO.

ANIMAL	FREQUÊNCIA

TÍTULO: _____

3)

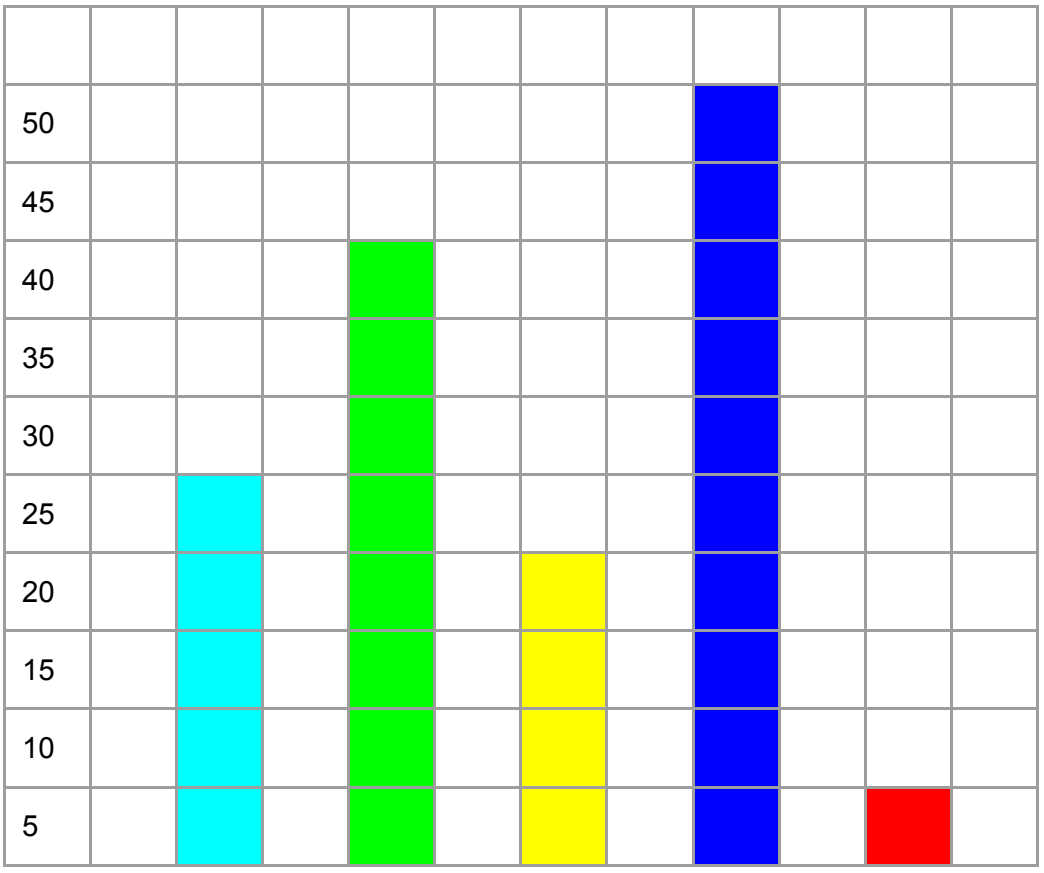

OBSERVE O GRÁFICO ABAIXO E RESPONDA AS PERGUNTAS:

a) É POSSÍVEL FAZER A LEITURA DESTE GRÁFICO? JUSTIFIQUE.

b) QUAIS ELEMENTOS ESTÃO FALTANDO NO GRÁFICO?