Atividade complementar - MAT1_01NUM1

1)

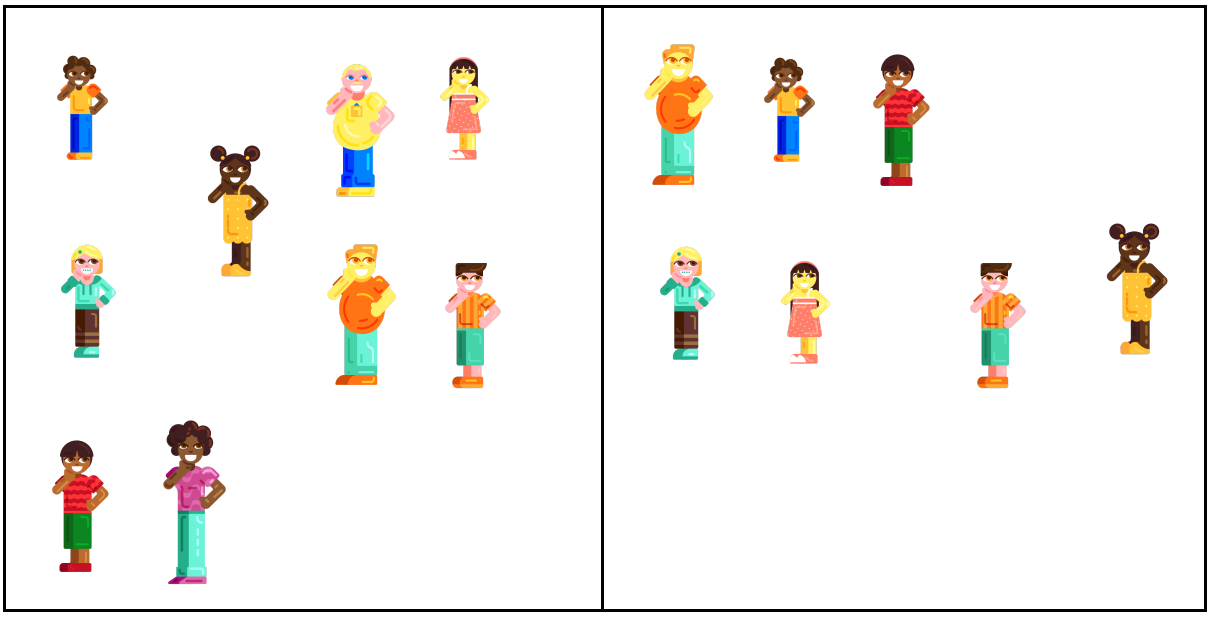

FAÇA UMA MARCA AO LADO DO GRUPO QUE TEM MAIS ALUNOS:

2) LUIZ E JUCA POSSUEM OS MESMOS AMIGOS. CONTE OS AMIGOS DE LUIZ E REGISTRE AO LADO DO JUCA:

LUIZ

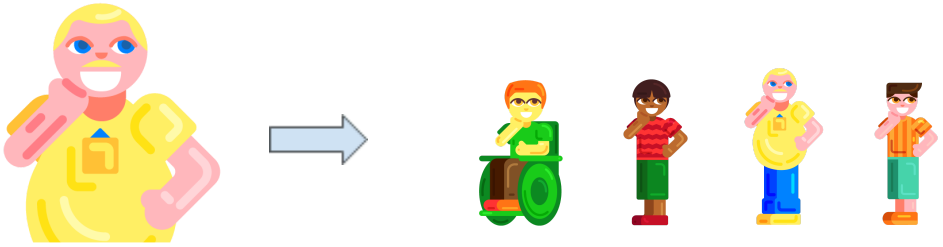

JUCA

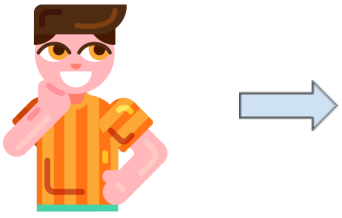

Associação Nova Escola © 2017 - Todos os direitos reservados

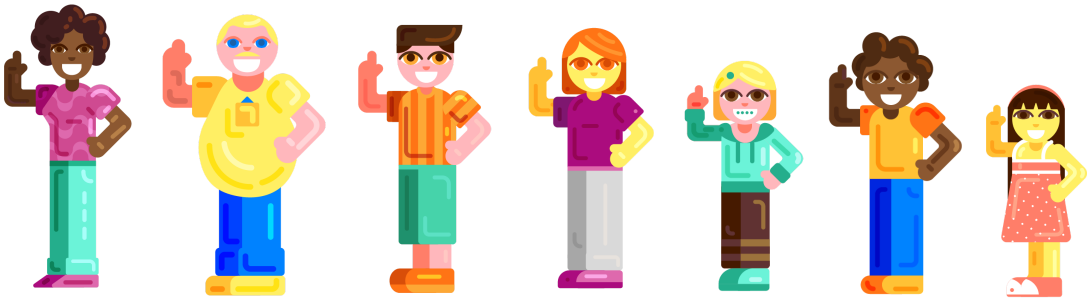

[DESAFIO]

ESSES SÃO OS ALUNOS DO PRIMEIRO ANO:

REGISTRE:

QUANTAS MENINAS? _____
QUANTOS MENINOS? _____
QUANTOS ESTÃO DE VESTIDO? _____
TEM MAIS MENINOS OU MENINAS? _____

Associação Nova Escola © 2017 - Todos os direitos reservados