Atividades Complementares - MAT5_12ALG01

1-

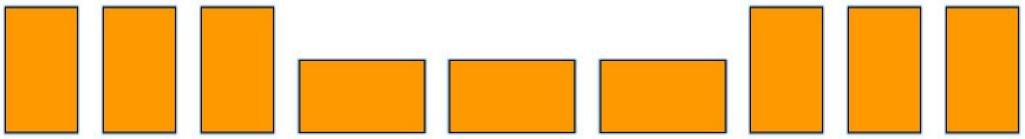

Veja a sequência formada por retângulos.

_____ 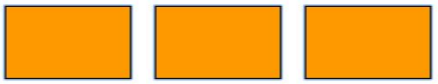

a) Complete a sequência com os termos que faltam.

b) Qual é o padrão desta sequência, descreva-o.

_____

_____

c) Se você continuar essa sequência como será representado a 21ª figura?

_____

_____

2 - Descubra o padrão da sequência numérica abaixo e complete com os três seguintes números.

10-20-30 _____

[Desafio] Dentre as opções numeradas, escolha a que deve ocupar a última posição na segunda e na quarta sequência.

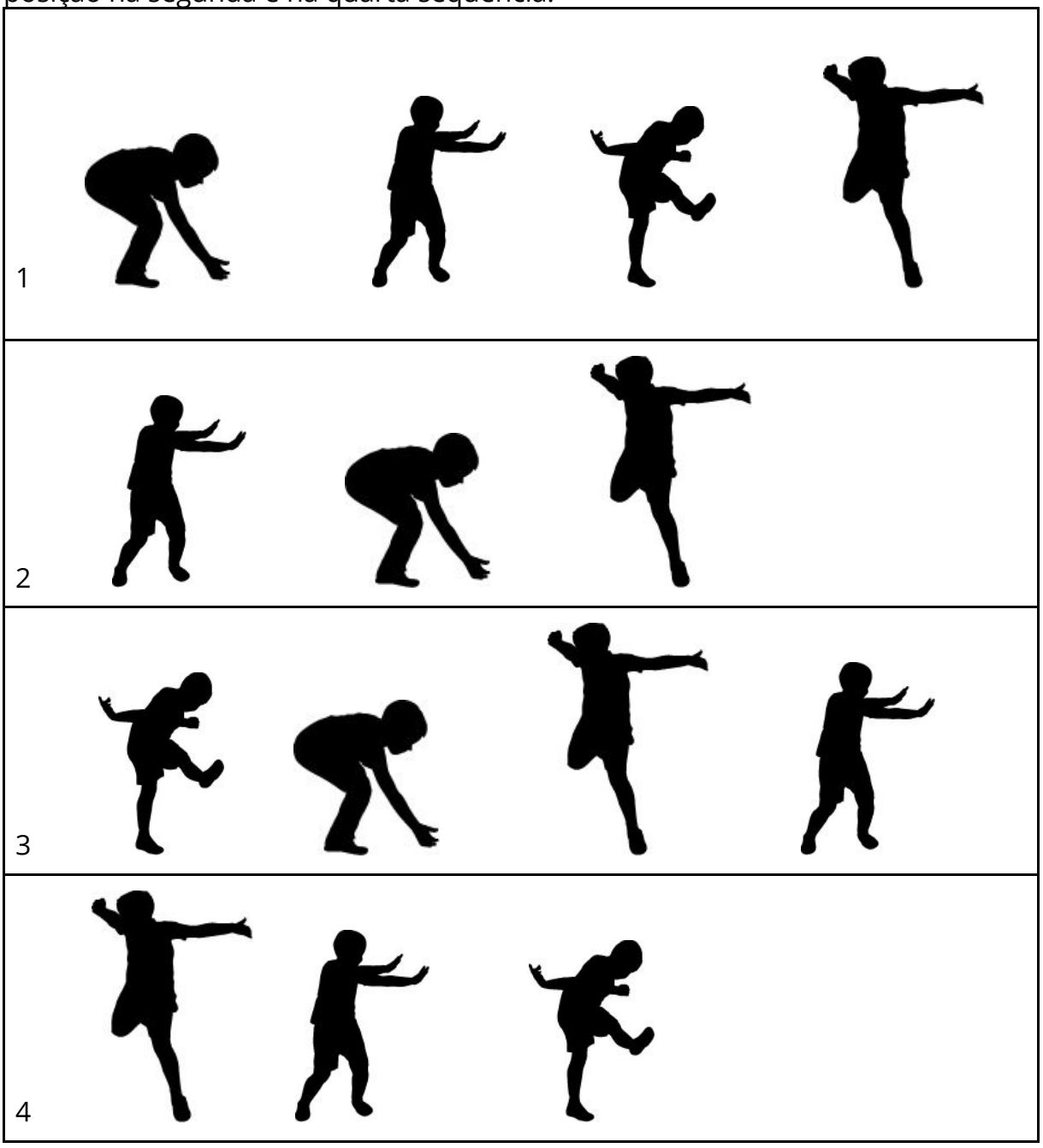

Opções

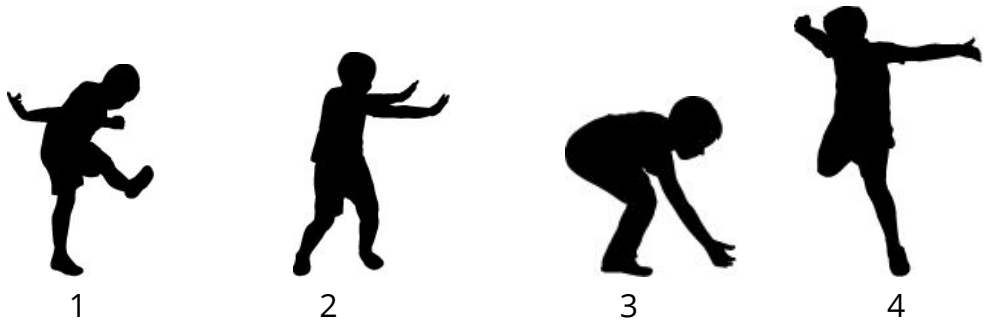