JOSÉ PRECISA ARRUMAR SUA COLEÇÃO DE BRINQUEDOS EM CAIXAS. AJUDE JOSÉ A DESCOBRIR O TAMANHO DE CADA CAIXA QUE ELE PRECISA PARA CADA BRINQUEDO.

(A)

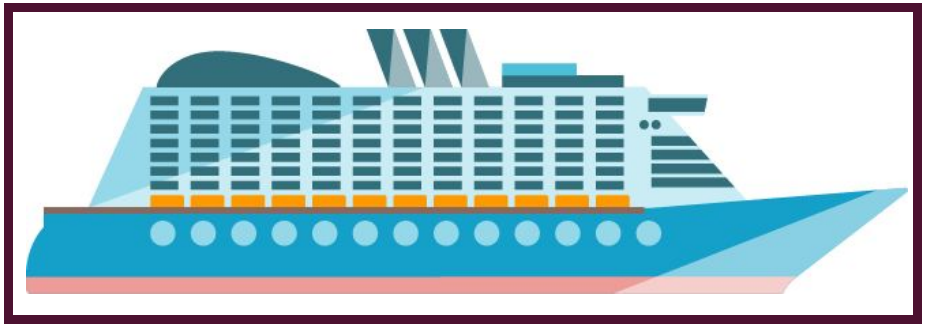

(B)

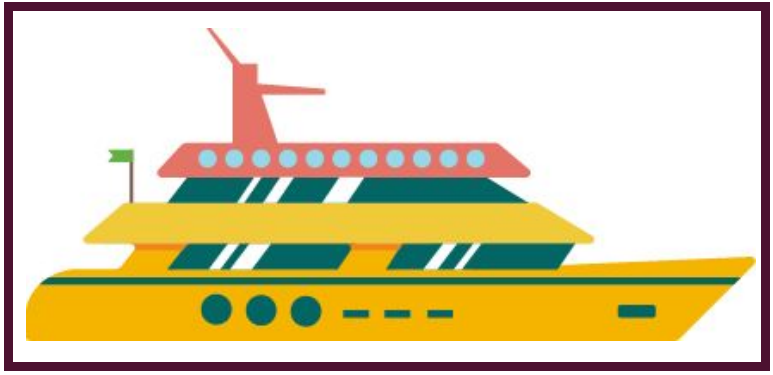

(C)

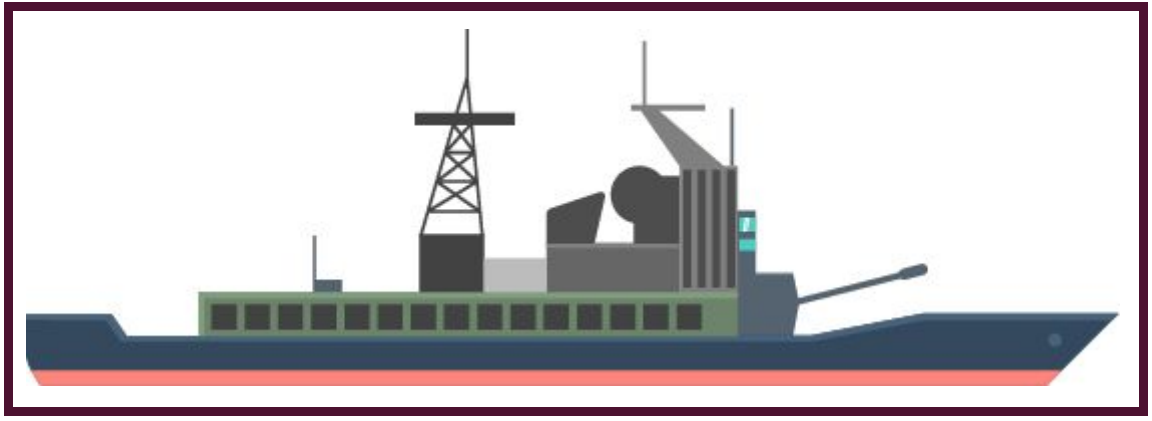

(D)

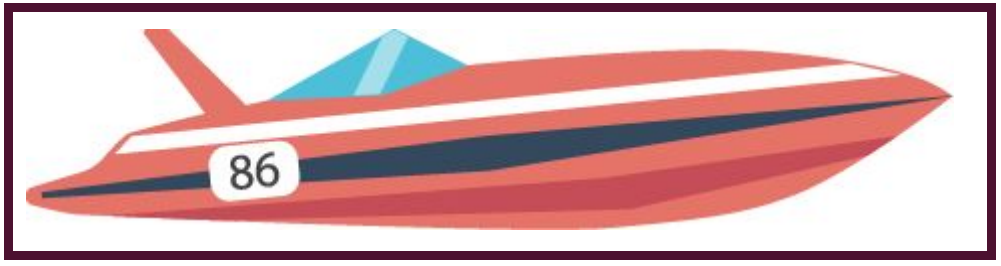

I - A MAIOR CAIXA QUE JOSÉ PRECISA TEM MAIS OU MENOS QUE 20 CM?

_____