1)

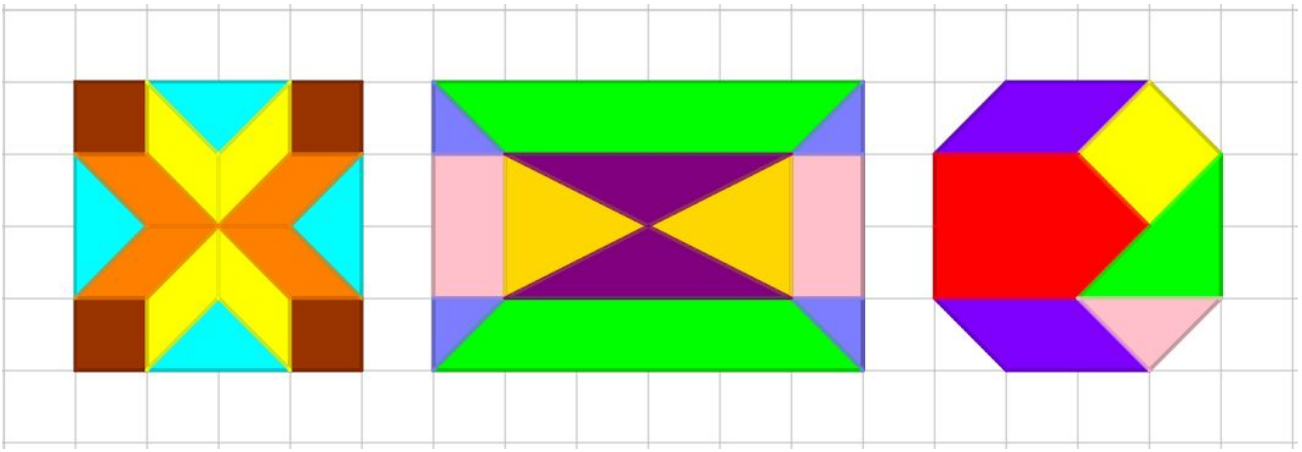

Qual dos mosaicos abaixo não é simétrico?

2)

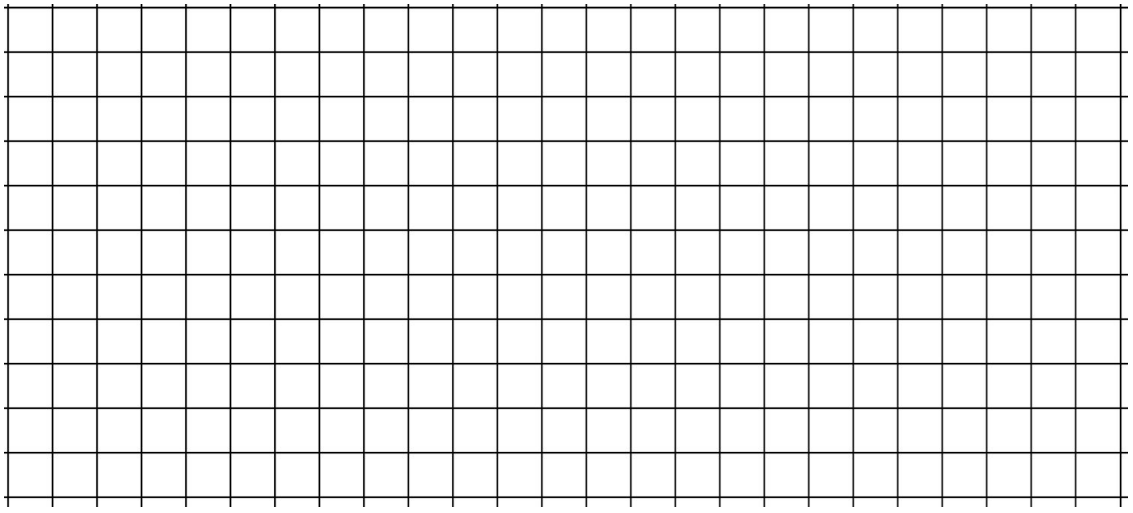

Desenhe na malha quadriculada:

- Um quadrilátero que apresente 2 ângulos retos e nenhum eixo de simetria.
- Um quadrilátero que apresente 2 pares de lados paralelos e apenas 2 eixos de simetria.

3)

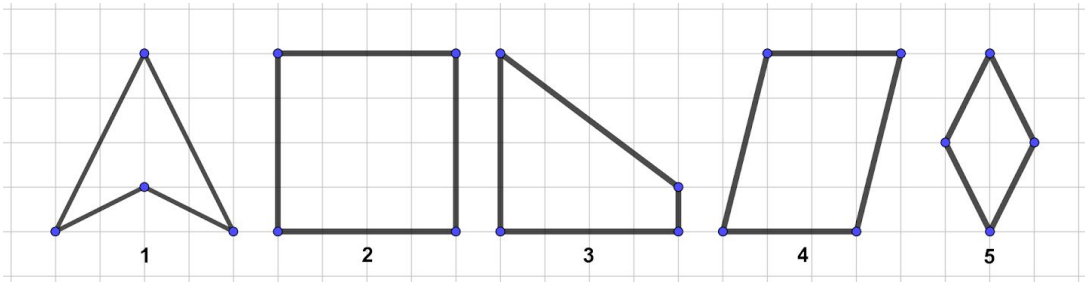

Observe os quadriláteros abaixo e complete a tabela:

| **Quadrilátero** | **1** | **2** | **3** | **4** | **5** |
|---|---|---|---|---|---|
| **Eixos de simetria** | | | | | |
| **Pares de lados paralelos** | | | | | |
| **Ângulos retos** | | | | | |